Niveau : CM1

Droites parallèles et perpendiculaires

Exercice 1 : les droites sont-elles parallèles ?

Les droites sont-elles parallèles ? Entoure la bonne réponse.

a.		b.		c.		d.	
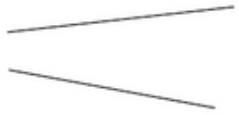		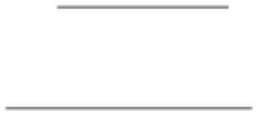		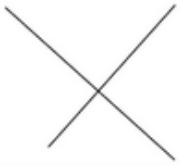		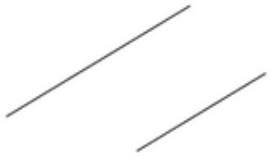	
Oui	Non	Oui	Non	Oui	Non	Oui	Non

Document pédagogique téléchargé sur maths-pdf.fr